VERIFICA SULL' ACQUA (FASCICOLO d PAG. 30-39) **alunno/a** .....**CLASSE** **20-22/12**

1) Scegli la giusta formula chimica dell' acqua

1 punto

H_2O_2 ☐ O_3 ☐ OH ☐ H_2O ☐ H_3O^+ ☐ HO_2H_2 ☐

2)

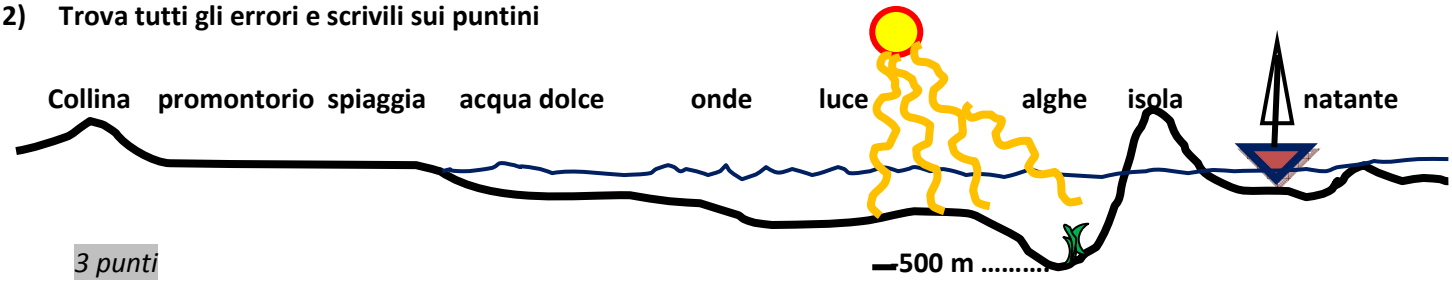

Trova tutti gli errori e scrivili sui puntini

3 punti

....

3) L' acqua è incolore , inodore, insapore, perché invece nel mare è

AZZURRA .....

SALATA .....

ODOROSA .....

5 punti

4) Descrivi tutto quello che sai sul MAR MORTO .....

.....

.....

.....

Da 1 a 5 punti

5) L' IDROSFERA E' COMPOSTA DALLA SFERA DELLE ACQUE CONTINENTALI E DELLE ACQUE OCEANICHE.

COSA SONO ? .....

2 punti

6)

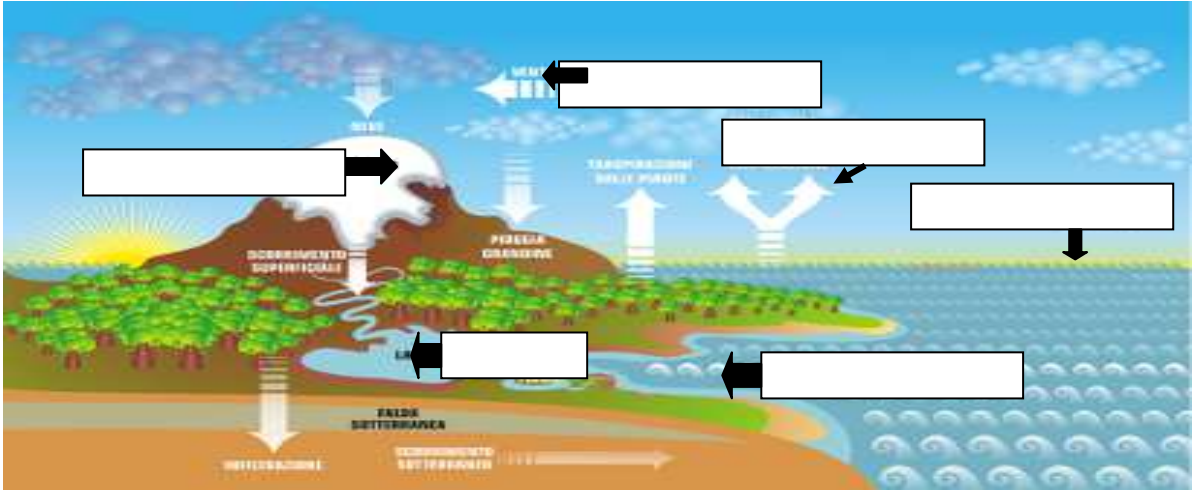

Scrivi nei riquadri le parole giuste che ho cancellato

Fino a 6 punti

7) L' acqua del mare può essere misurata in molti modi e rispetto a molte grandezze fisiche.

Per misurare il grado di salinità si fa il paragone con l' acqua distillata – per misurare la pressione idrostatica si fa il paragone con la pressione atmosferica – per misurare la luminosità si usano i metri di profondità – per misurare lo stato di agitazione delle sue molecole si usa la temperatura . . . ora scegli:

18% acqua ..... 43% acqua del mar ..... 36% acqua di ..... 0 % acqua .....

1 ATM pressione dell' ..... 2 ATM pressione dell' acqua a .....metri di profondità 3 ATM a ..... metri

Luce rossa penetra fino a circa ..... metri sott' acqua luce violetta penetra fino a circa ..... metri sott' acqua

Superficie del mare temperatura sopra lo ..... °C mare profondo fino a .....gradi circa *fino a 8 punti*

---

8)

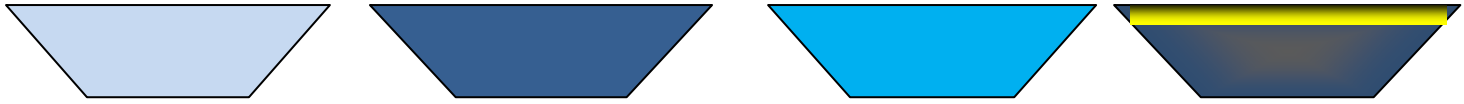

Piscina	mare freddo	mare caldo	mare sporco
densità 1,1	densità 1,2	densità 1,3	densità variabile
☐	☐	☐	☐

dove galleggia meglio questo bagnante ?

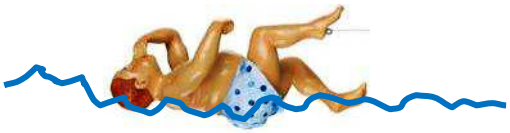

2 punti

---

9) cos' è che permette all' acqua di mare di trattenere bene il calore assorbito dal sole?

☐ **Il colore specifico** ☐ **il calore specifico** ☐ **il chiarore specifico** ☐ **nessuno dei tre** *2 punti*

---

10)

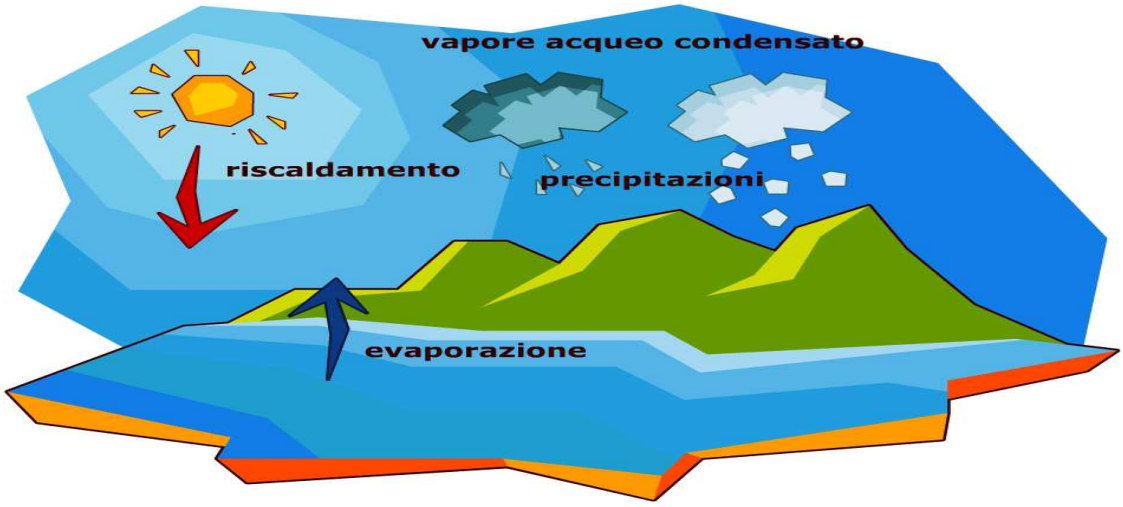

descrivi con le tue parole il CICLO dell' acqua .....

.....

.....

.....

Fino a 6 punti